Издательство
“Лучшее Решение”

ЖУРНАЛ
"1 СЕНТЯБРЯ"

МАГНИТНЫЙ ПОТОК

- Автор: Хуриева И.З.
- МБОУ «СОШ № 1», г. Владикавказ

Повторение.

- **Как называется и каким символом обозначается векторная величина, которая служит количественной характеристикой магнитного поля?**
- **По какой формуле определяется модуль вектора магнитной индукции однородного магнитного поля?**
- **Что принимается за единицу магнитной индукции? Как называется эта единица?**
- **В каком случае магнитное поле называется однородным, а в каком – неоднородным?**
- **Что называется линиями магнитной индукции?**
- **Сформулируйте правило буравчика.**
- **Сформулируйте правило левой руки.**
- **Сформулируйте правило правой руки.**

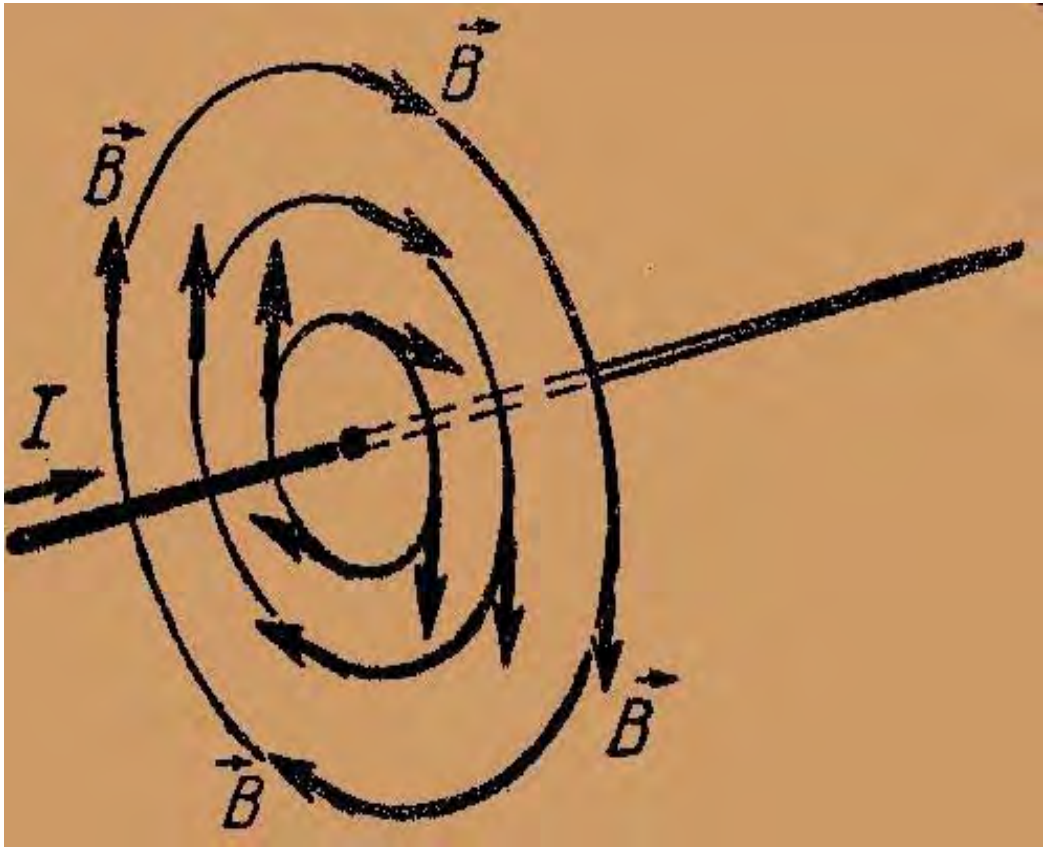

- Магнитная индукция – это векторная величина, характеризующая магнитное поле и обозначается символом $\vec{B}$).

Правило буравчика.

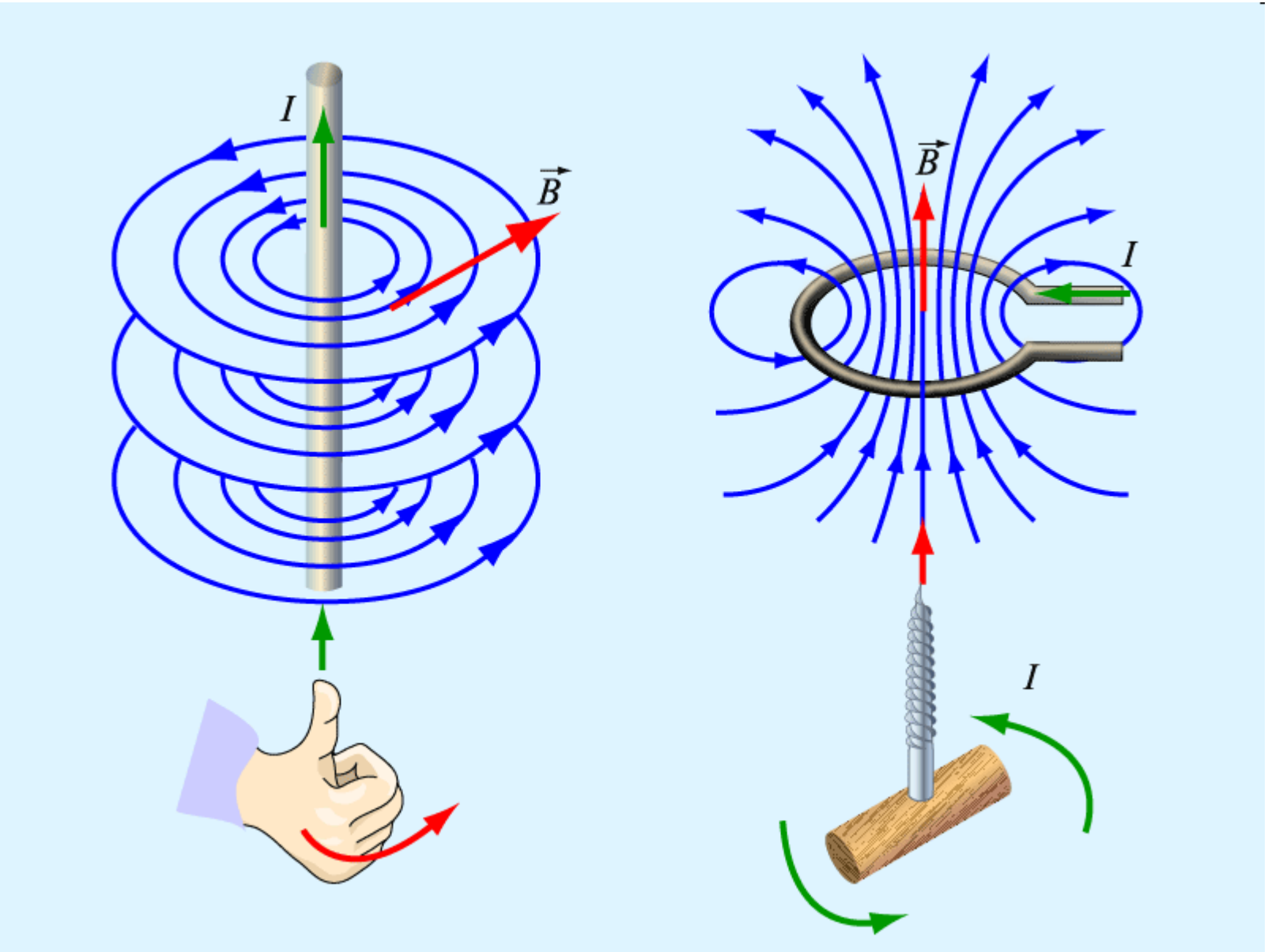

Правило левой руки

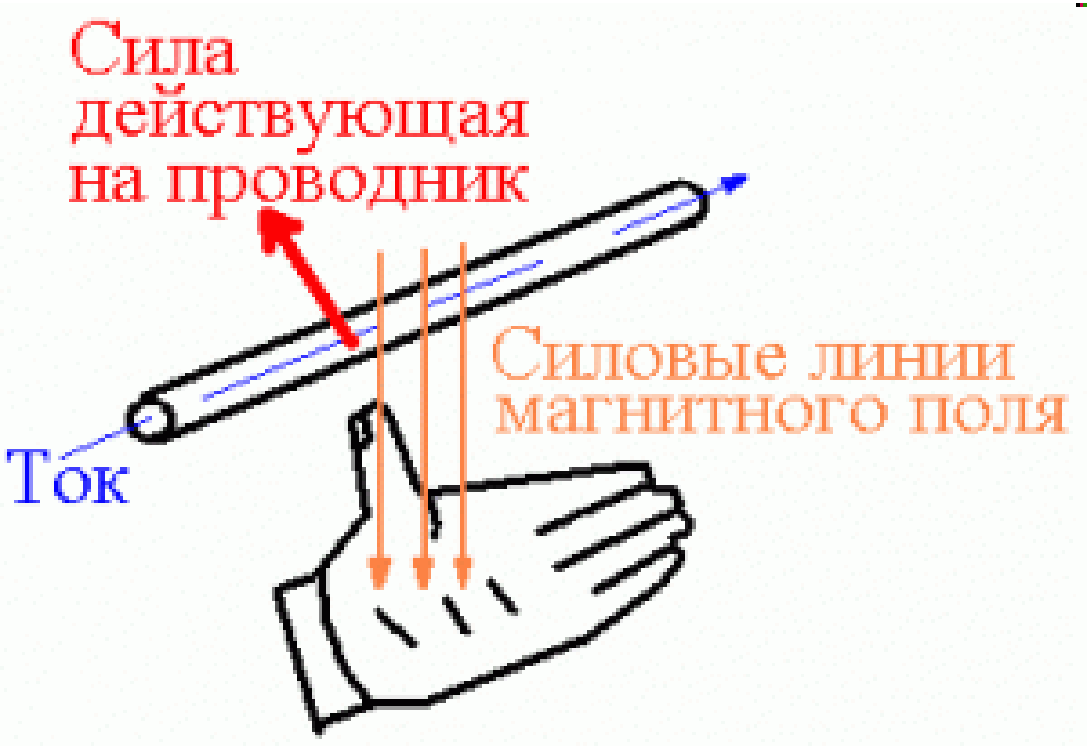

Если левую руку расположить так, чтобы линии магнитного поля входили в ладонь перпендикулярно к ней, а четыре пальца были направлены по току, то отставленный большой палец покажет направление действующей на проводник силы

МАГНИТНЫЙ ПОТОК — (символ Ф), мера силы и протяженности МАГНИТНОГО ПОЛЯ. Единицей магнитного потока является

вебер - 1 Вб

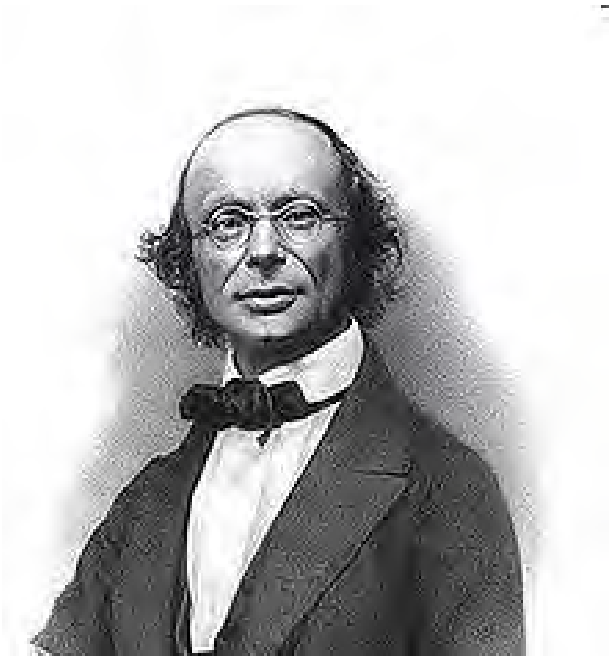

Вильгельм Эдуард Вебер
1804 – 1891 г.г

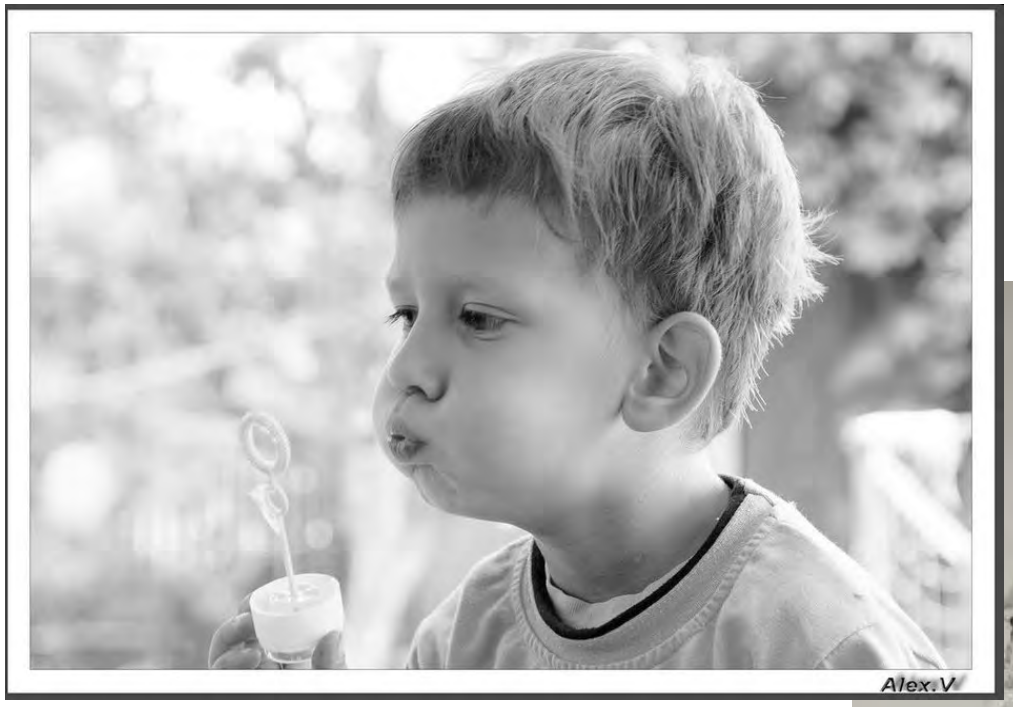

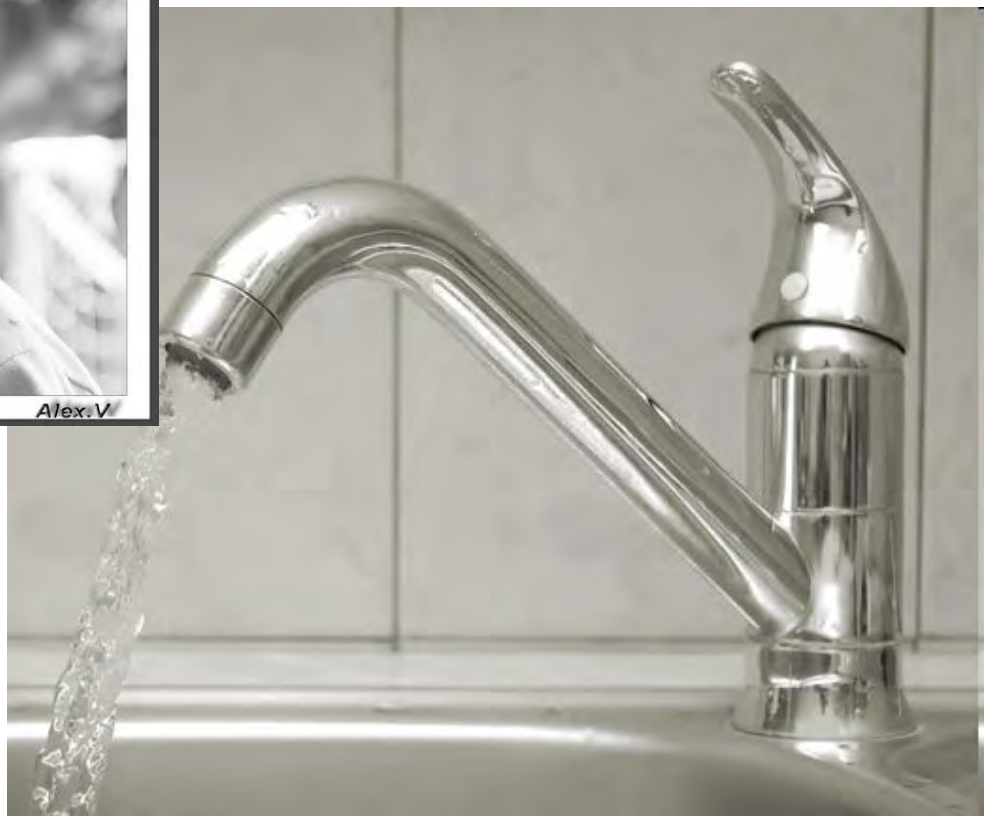

- **Ф - магнитный поток, пронизывающий площадь контура, зависит от величины вектора магнитной индукции, площади контура и его ориентации относительно линий индукции магнитного поля.**

$$\Phi = Bs\cos\alpha$$

Поток

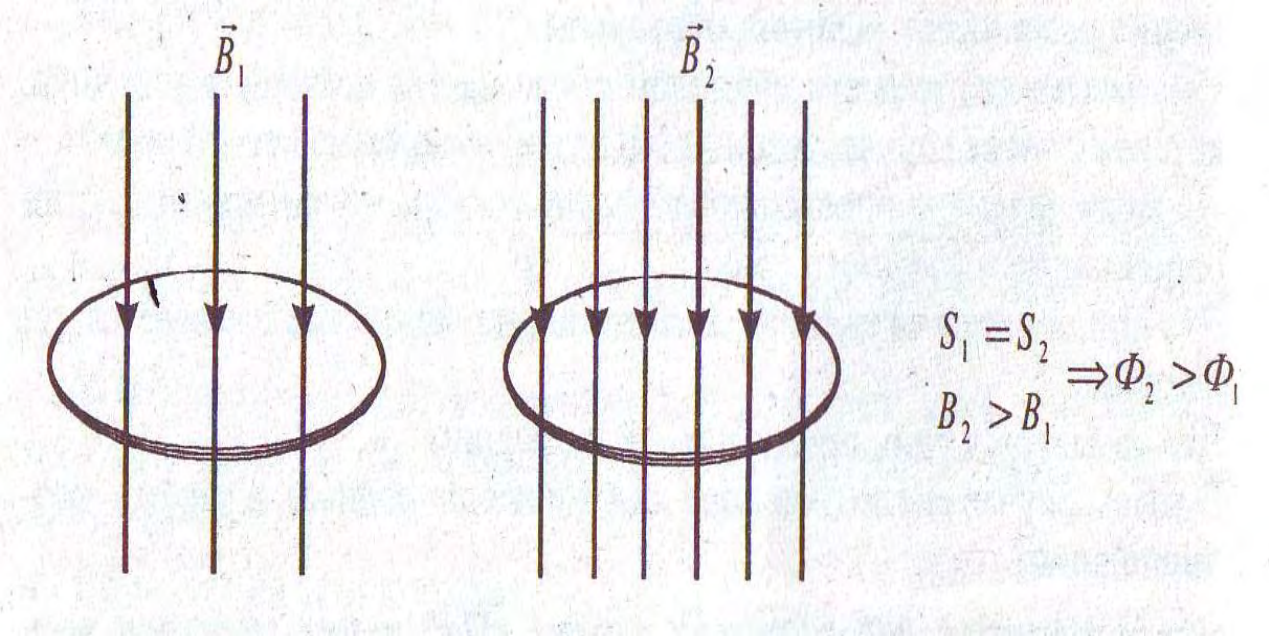

- **При усилении магнитного поля количество силовых линий возрастает, следовательно, возрастает и магнитный поток.**

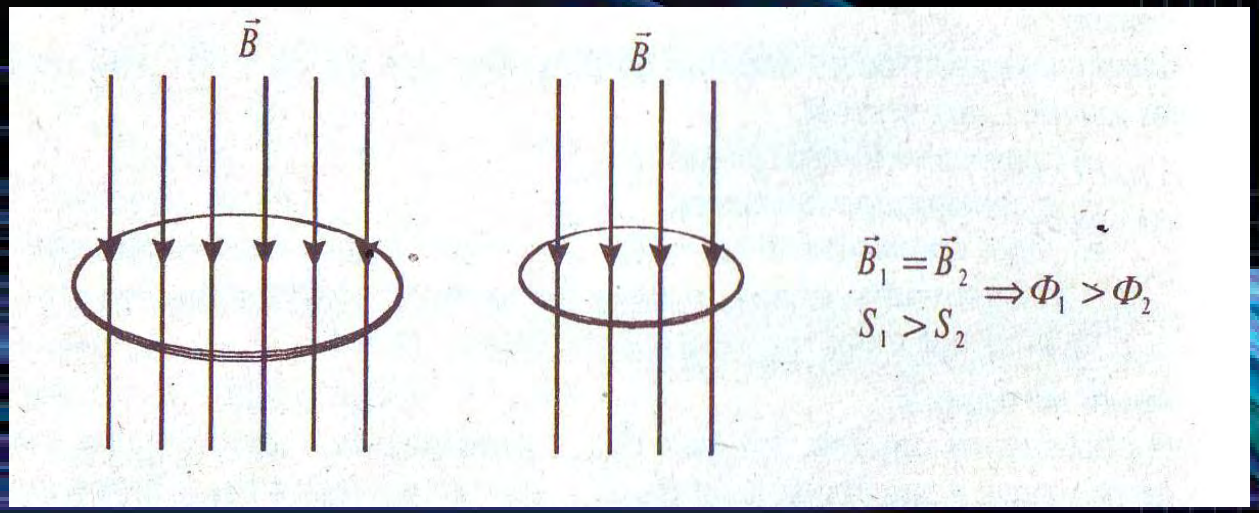

- **Уменьшение площади контура при неизменной магнитной индукции магнитного поля приводит к уменьшению числа линий, пронизывающих контур и, следовательно, к уменьшению Ф**

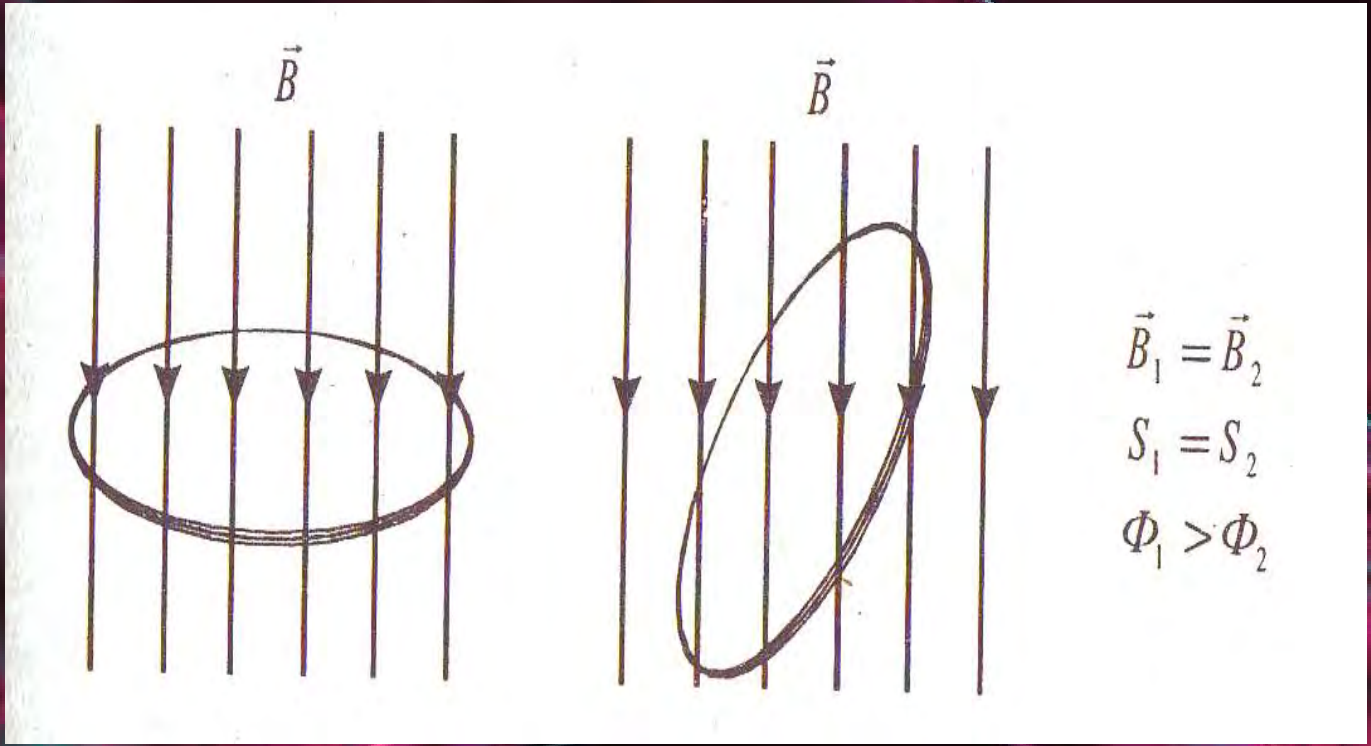

- **Поворот контура также приводит к изменению числа линий, пронизывающих замкнутый контур.**

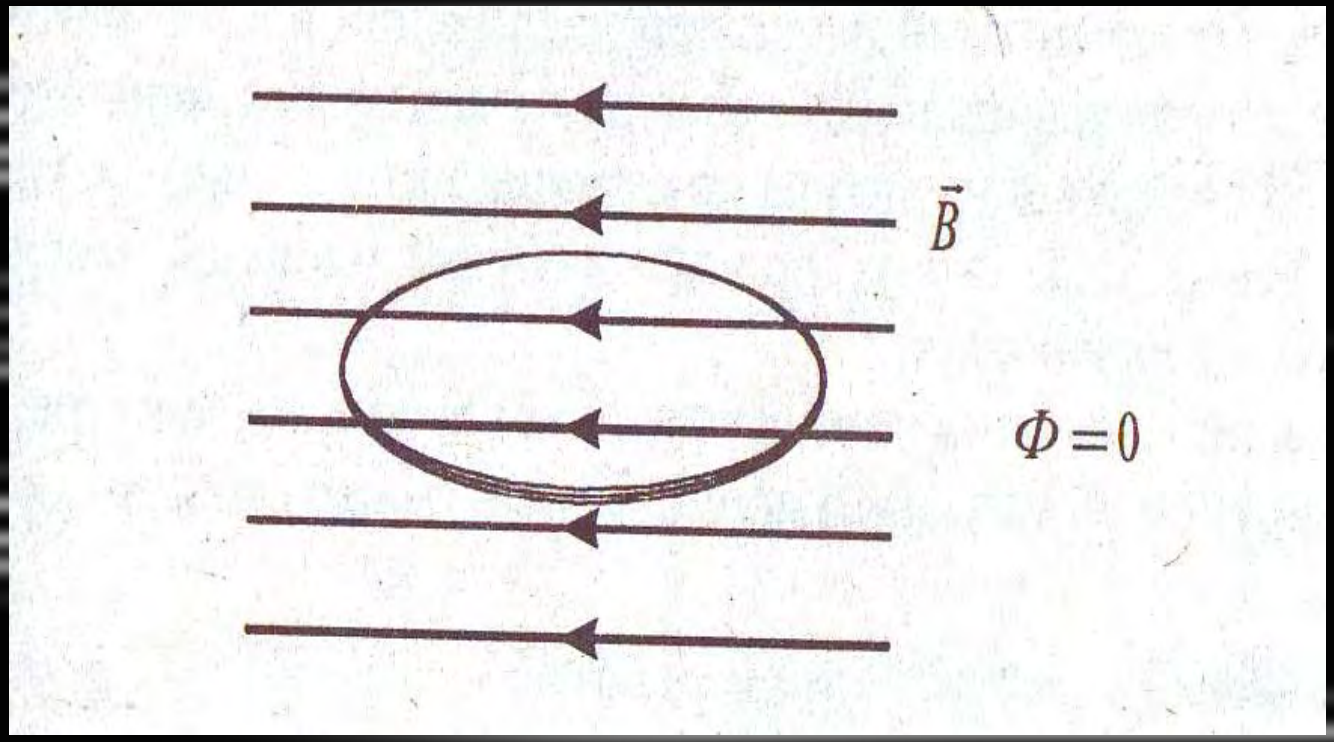

- Если же плоскость контура параллельна линиям магнитной индукции, то поток сквозь него равен нулю: Ф = 0.

- Отчего зависит магнитный поток, пронизывающий площадь плоского контура, помещенного в однородное магнитное поле?

- Площадь рамки, плоскость которой параллельна линиям магнитной индукции, увеличили в 3 раза. Как изменился магнитный поток сквозь рамку?

CWL©2004

- Магнитный поток через замкнутую рамку, помещенную в однородное магнитное поле, зависит:

- а) только от модуля вектора магнитной индукции;

- б) только от площади витка и угла между ветром магнитной индукции и плоскостью рамки;

- в) только от площади рамки;

- г) от всех факторов, перечисленных выше.

Домашнее задание:

- Изучить материал § 48
- Выполнить письменно упражнение 38.

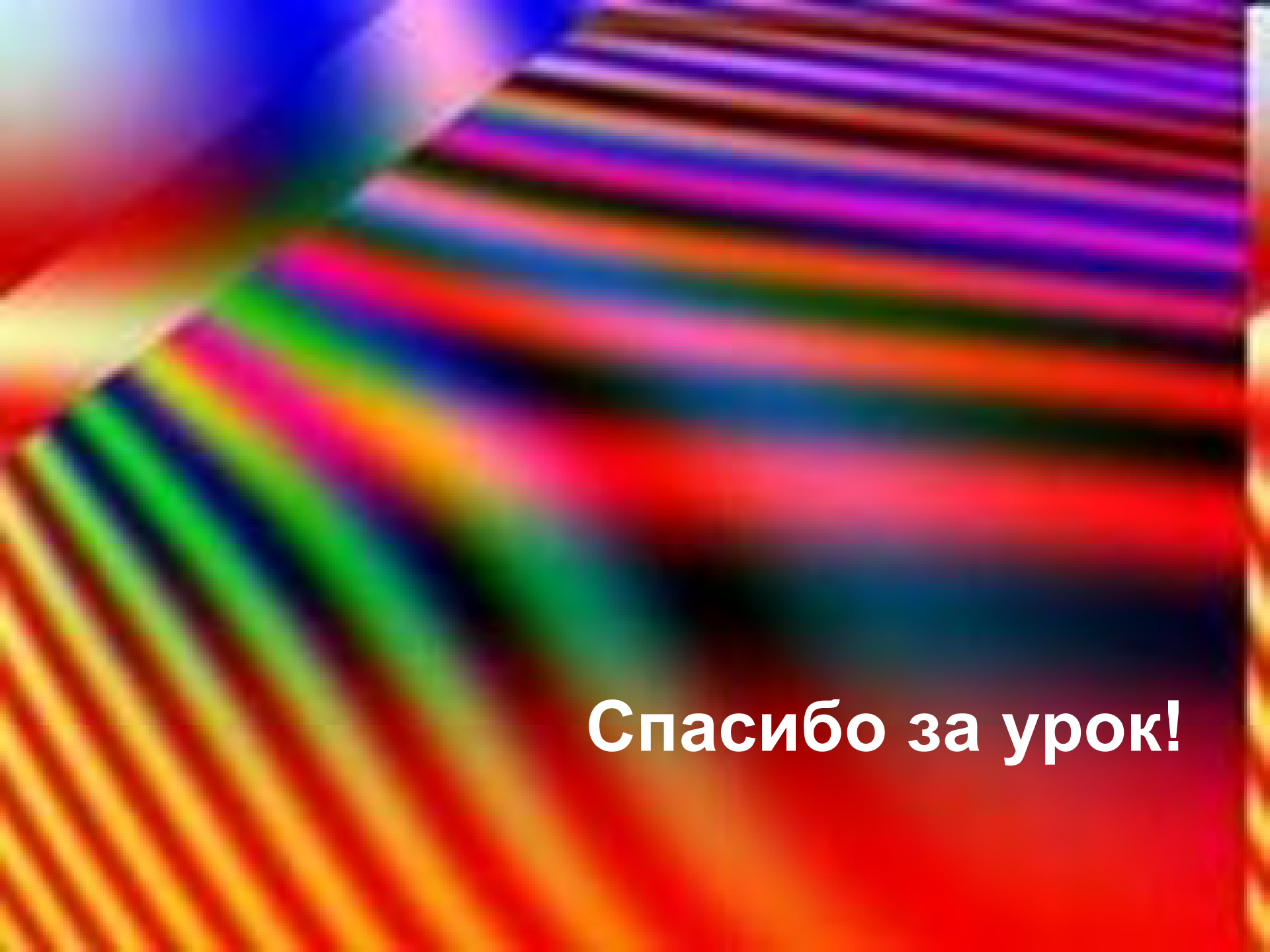
Спасибо за урок!